espace et géométrie...mathématiques : espace et géométrie...mathématiques : espace et géométrie...mathématiques : espace et géométrie...mathématiques : espace et géométrie

REPRODUCTIONS DE FIGURES

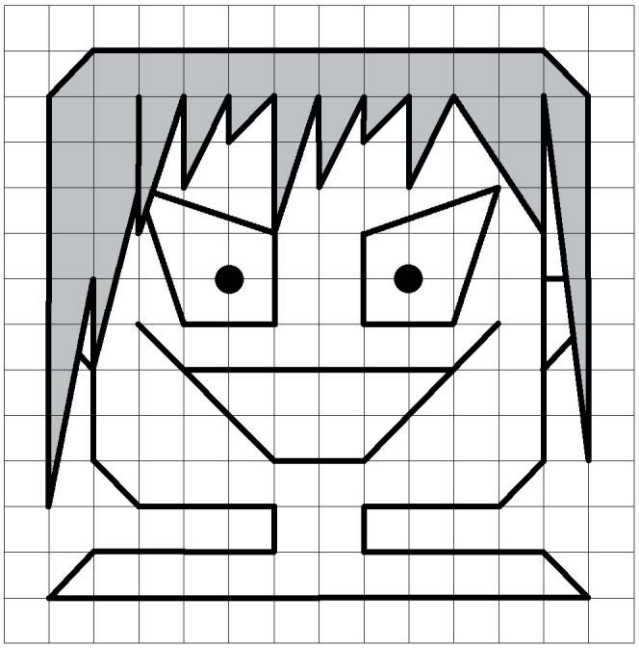

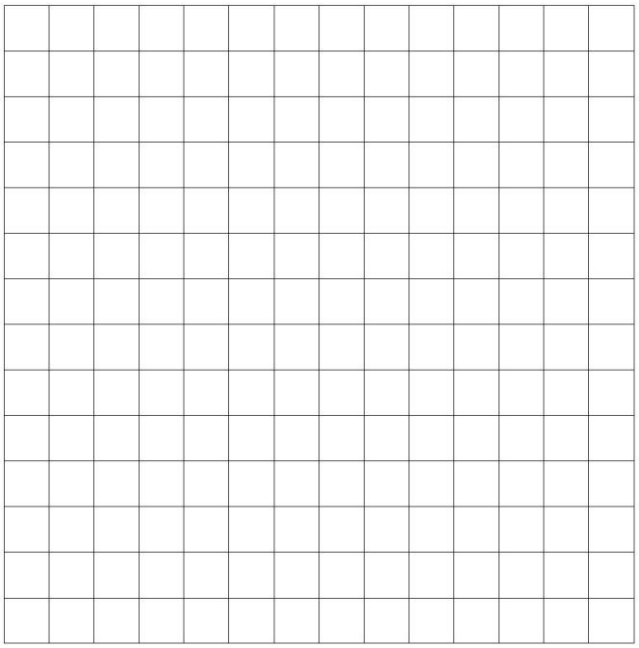

↳ *Compétence 1 : <u>Je sais reproduire une figure sur un quadrillage.</u>*
↳ *Consigne 1 : <u>Reproduis la figure sur le quadrillage vierge.</u>*

~~~~~~~~~~~~~~~~

↳ *Compétence 2 : <u>Je sais agrandir une figure en la reproduisant.</u>*
↳ *Consigne 2 : <u>Reproduis la figure en multipliant les dimensions par 2.</u>*

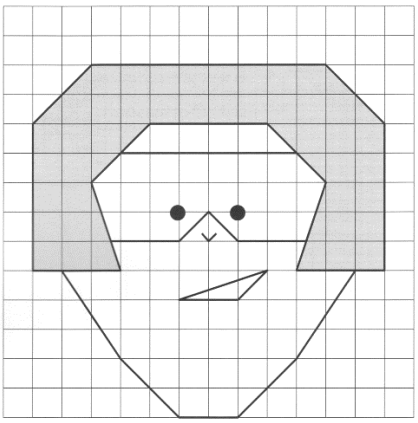

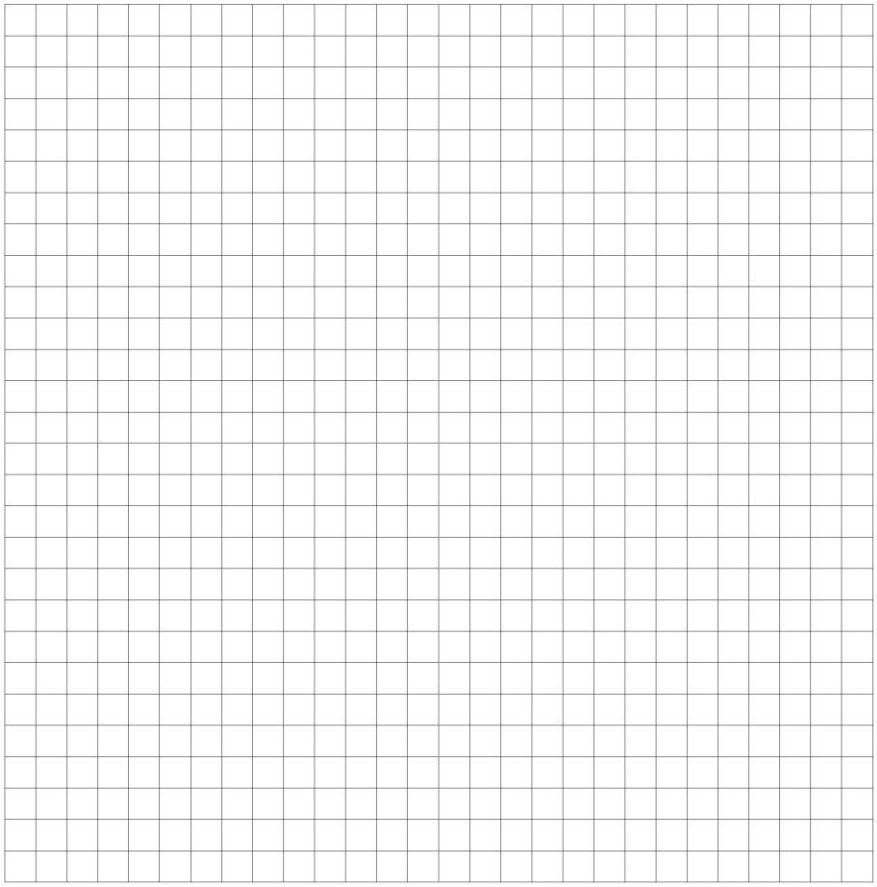

Prénom :

Date :
~~~~~~~~~~~~~~~~

espace et géométrie...mathématiques : espace et géométrie...mathématiques : espace et géométrie...mathématiques : espace et géométrie...mathématiques : espace et géométrie

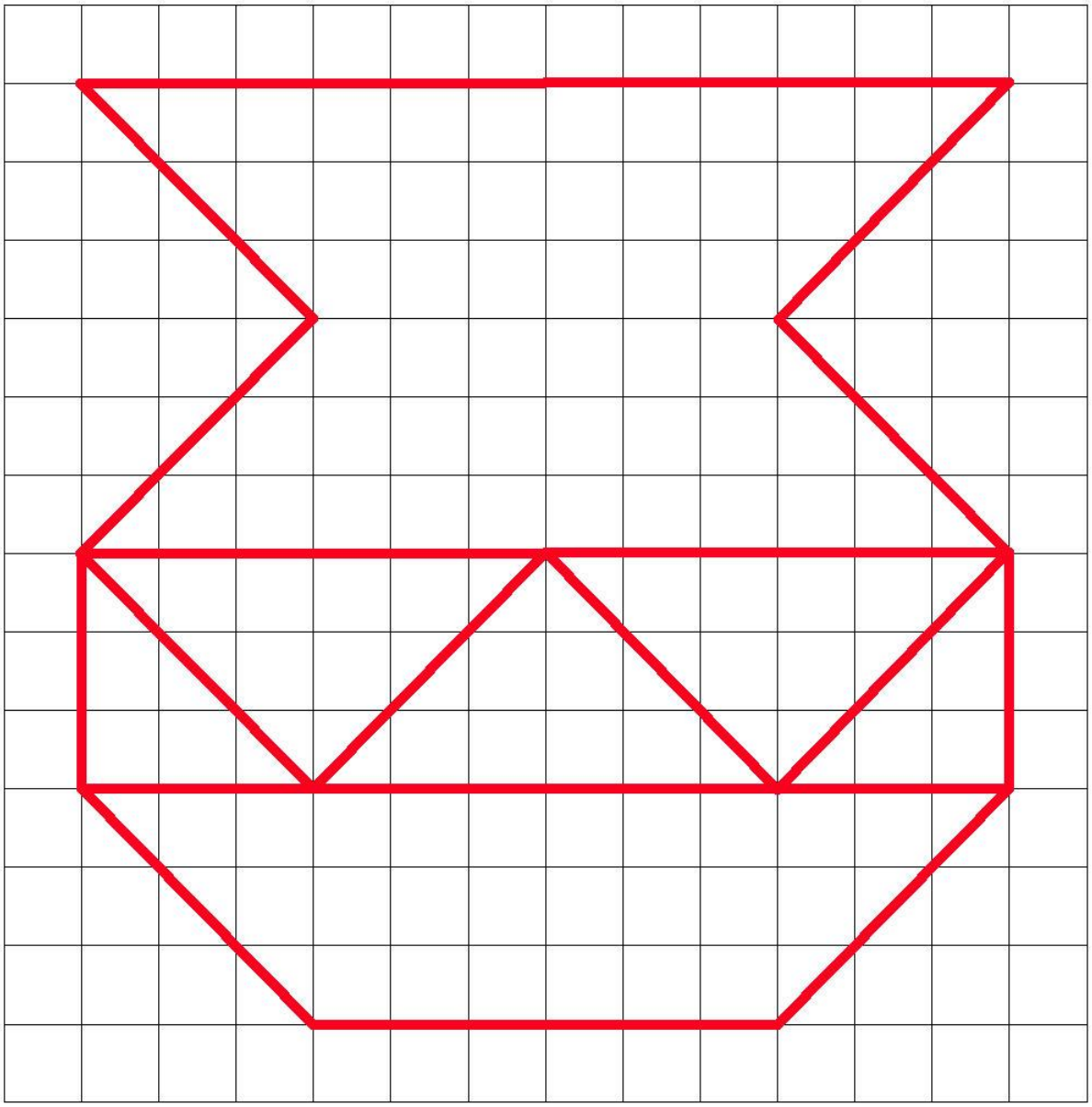

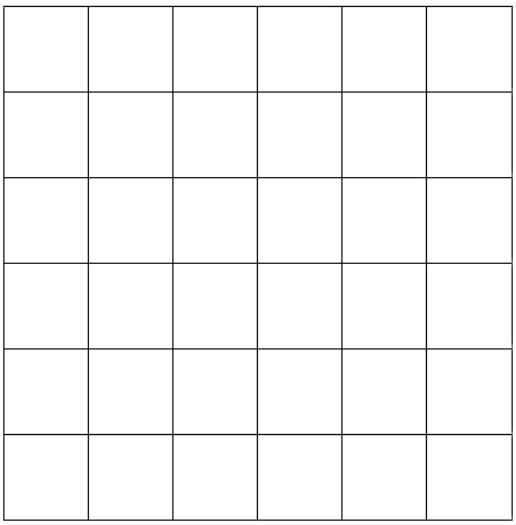

↳ *Compétence 3 : <u>Je sais réduire une figure en la reproduisant.</u>*
↳ *Consigne 3 : <u>Reproduis la figure en divisant les dimensions par 3.</u>*

ESPACE ET GÉOMÉTRIE : reproductions de figures

	NA	PA	A	D
❶ Je sais reproduire une figure sur un quadrillage.				
❷ Je sais agrandir une figure en la reproduisant.				
❸ Je sais réduire une figure en la reproduisant.				

espace et géométrie...mathématiques : espace et géométrie...mathématiques : espace et géométrie...mathématiques : espace et géométrie...mathématiques : espace et géométrie